أسئلة كتاب التمارين

المجسمات

1

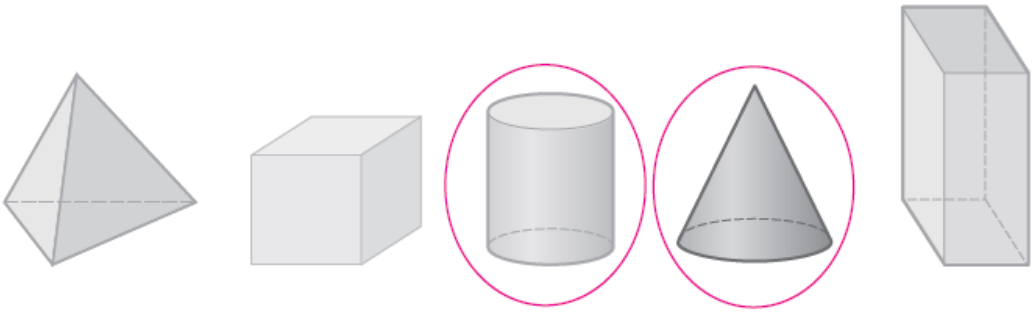

أُحَوِّطُ الْأَشْكالَ الَّتي لَها سُطوحٌ مُنْحَنِيَةٌ:

2

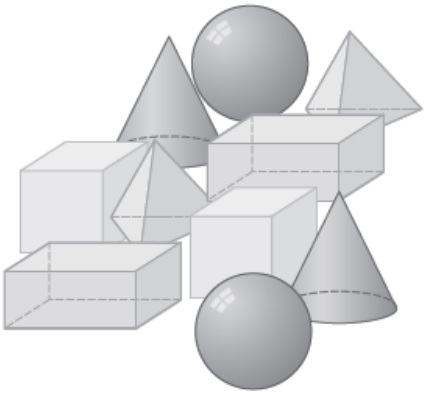

أَكْتُبُ أَسْماءَ الْمُجَسَّماتِ الَّتي أَراها في الشَّكْلِ الْمُجاوِرِ:

المجسمات هي: كرة، هرم، مخروط، متوازي مستطيلات، مكعب.

3 أُحَوِّطُ الْمُجَسَّماتِ الَّتي تُطابِقُ الْوَصْفَ:

لَها سُطوحٌ مُنْحَنِيَةٌ فَقَطْ.	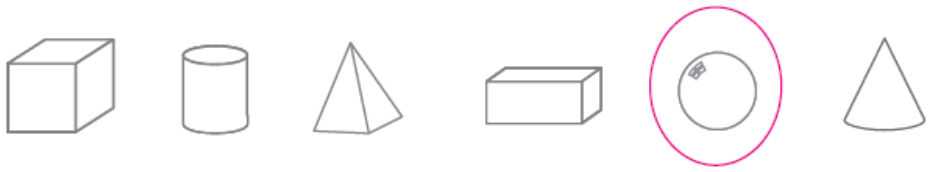
لَها سُطوحٌ مُسْتَوِيَةٌ فَقَطْ.	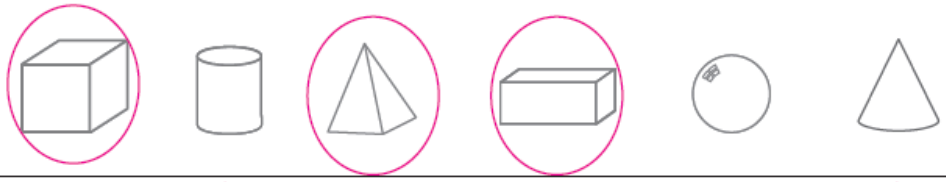
لَها سُطوحٌ مُنْحَنِيَةٌ وَسُطوحٌ مُسْتَوِيَةٌ.	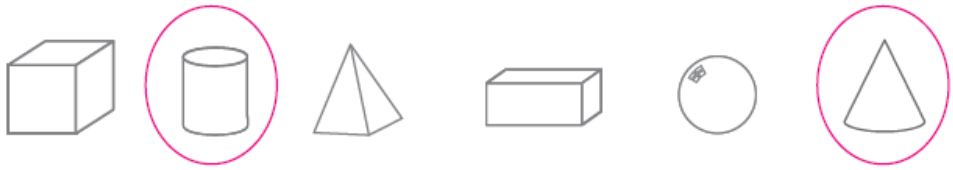

4 أُوَضِّحُ الِاخْتِلافَ بَيْنَ الْمُكَعَّبِ وَمُتَوازي الْمُسْتَطيلاتِ. المكعب جميع أوجهه متطابقة.