أتحقق من فهمي

خط الأعداد

أَتَحَقَّقُ مِنْ فَهْمي

1 أَقْرَأُ الْأَعْدادَ الْآتِيَةَ تَصاعُدِيًّا: تابع إجابات الطلبة

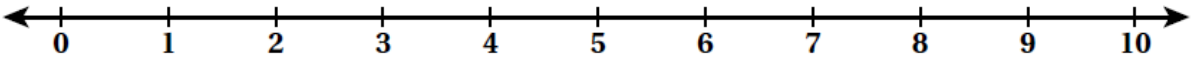

2 أَقْرَأُ الْأَعْدادَ الْآتِيَةَ تَنازُلِيًّا: تابع إجابات الطلبة

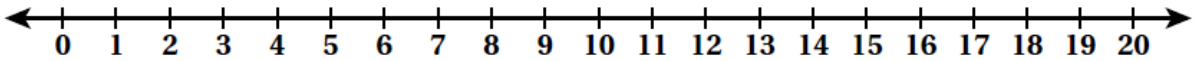

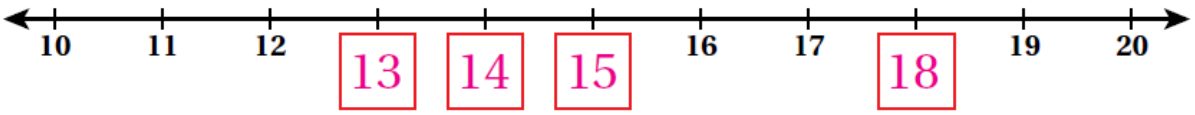

3 أَكْتُبُ الْعَدَدَ الْمُناسِبَ في ☐ :

أَحُلُّ الْمَسْأَلَةَ

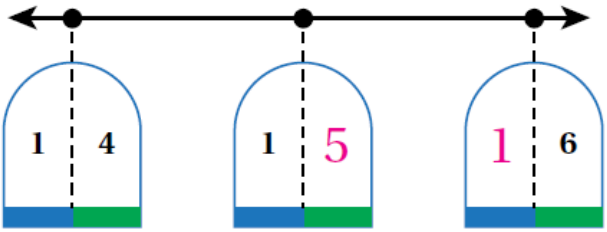

4 الْحِسُّ الْعَدَدِيُّ: أَكْتُبُ الرَّقْمَ الْمَفْقودَ: